1.

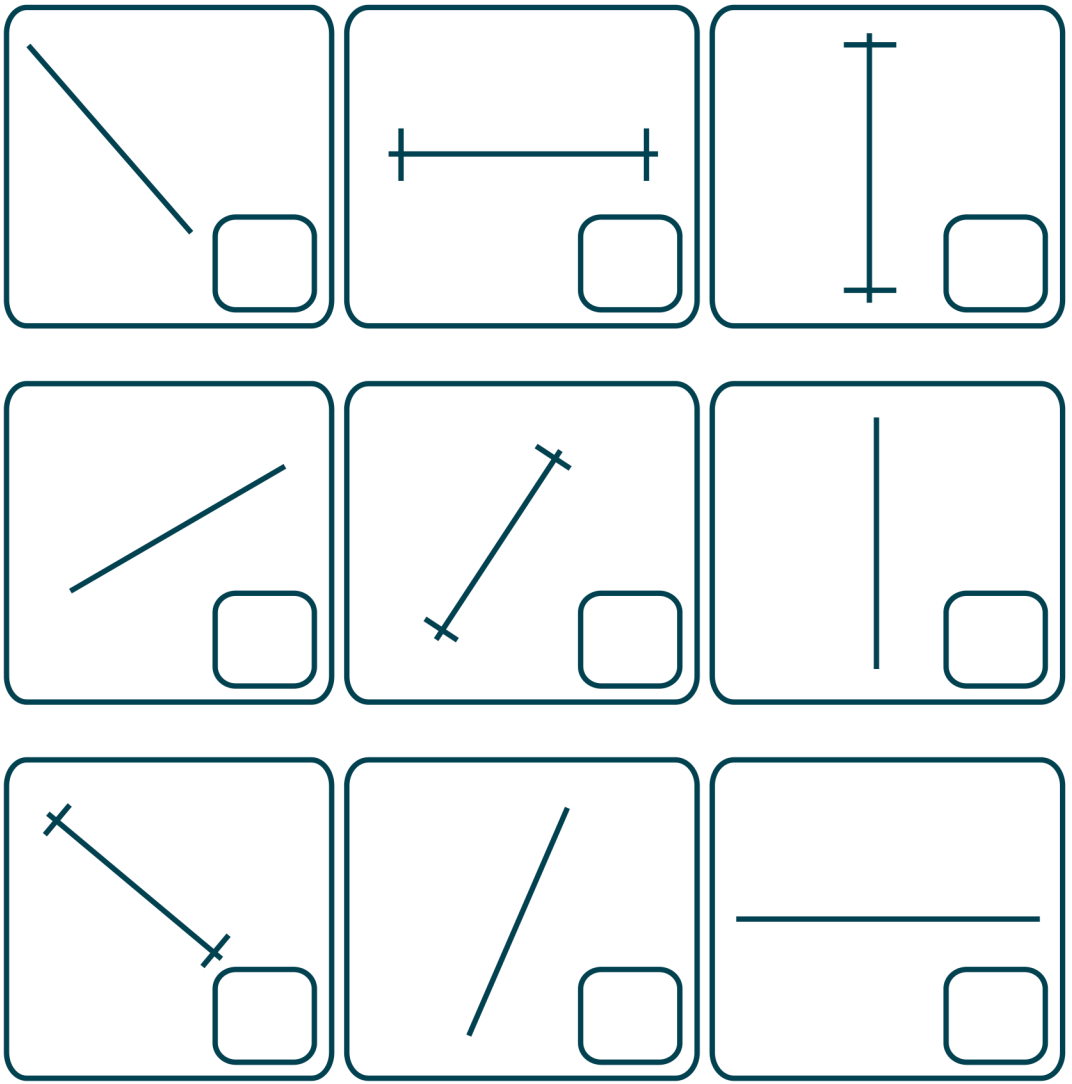

Escribe en el recuadrito de cada recta una O si es oblicua, una V si es vertical o una H si es horizontal.

2.

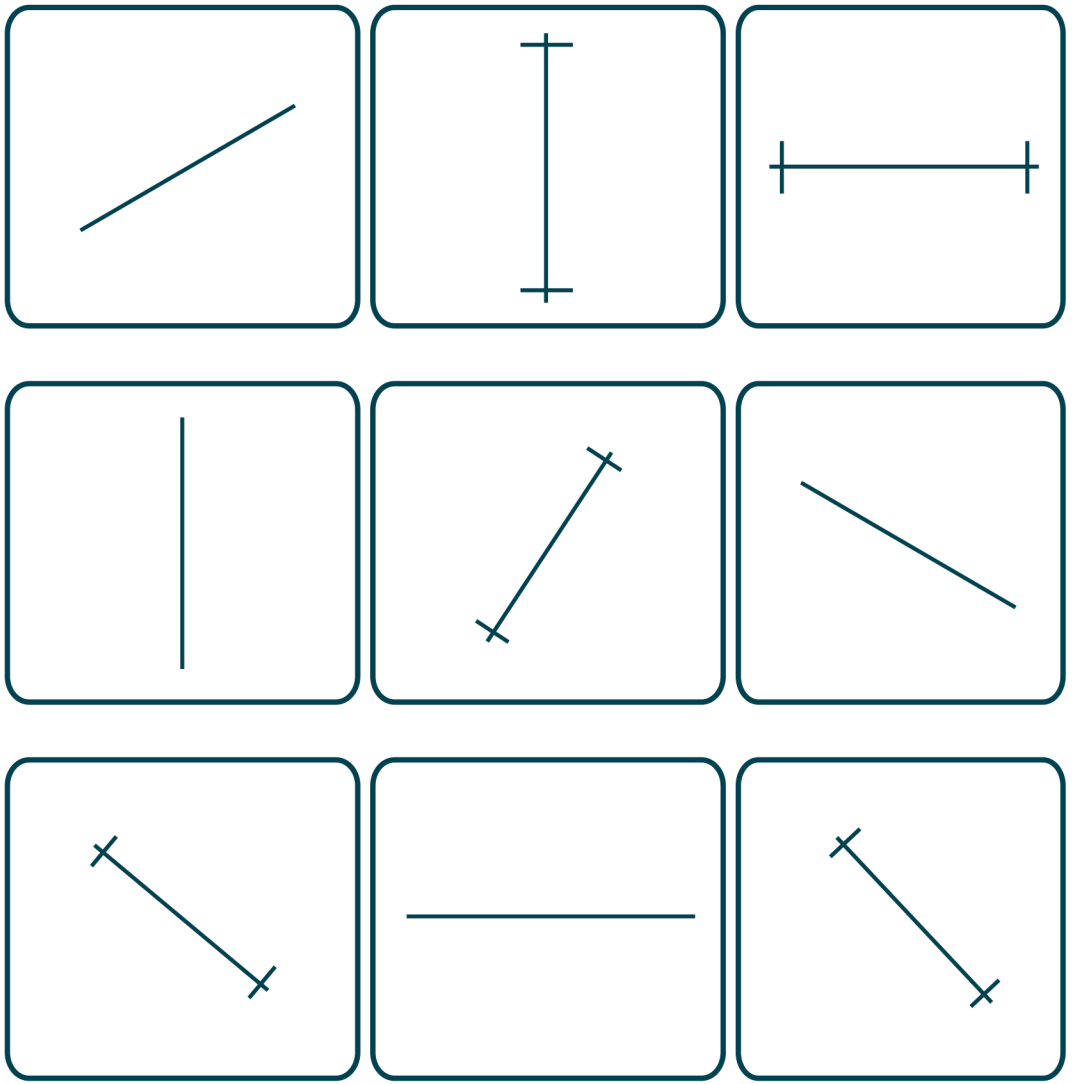

Repasa las rectas de morado y los segmentos de verde.